7 माप

लंबा-छोटा

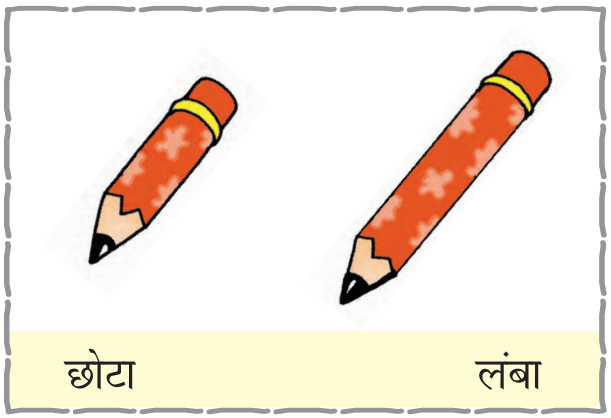

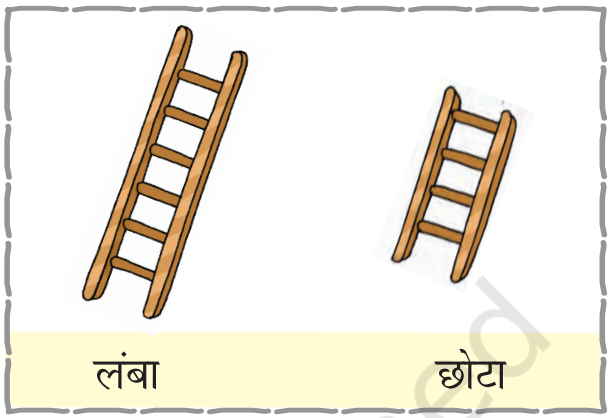

लंबे पर (✓) निशान लगाइए।

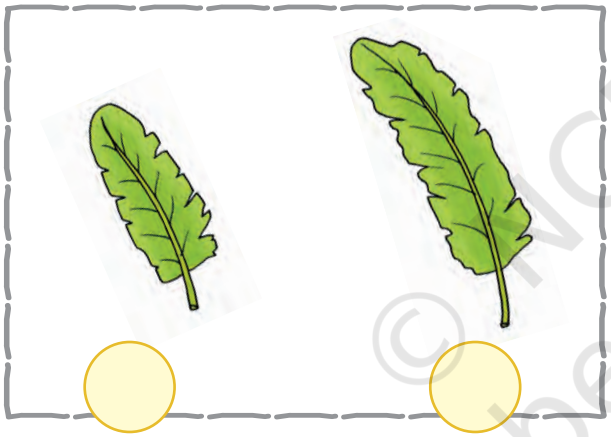

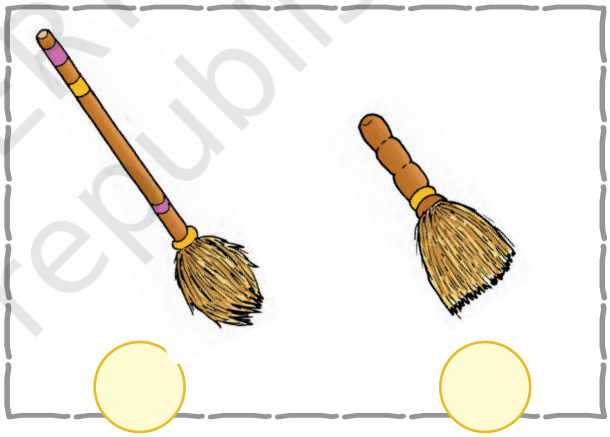

छोटे पर (✓) निशान लगाइए।

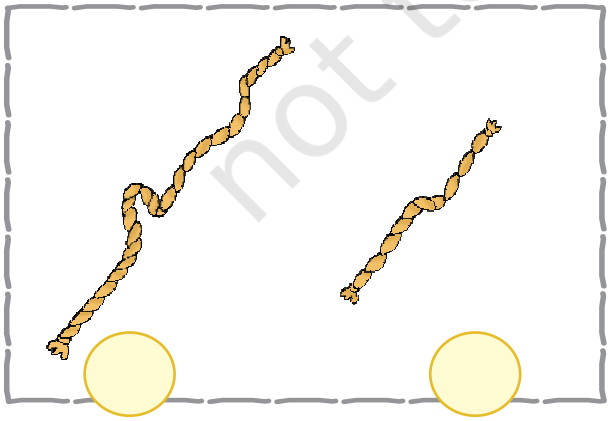

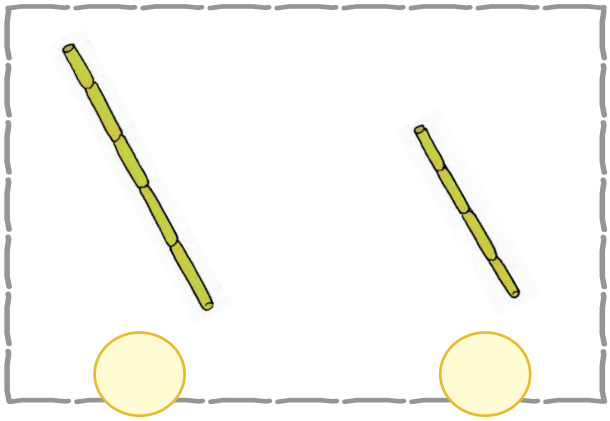

शिक्षकों के लिए

माप की समझ विकसित करने के लिए पृष्ठ संख्या 146 देखें।

© NCERT not to be republished

सबसे लंबा-सबसे छोटा

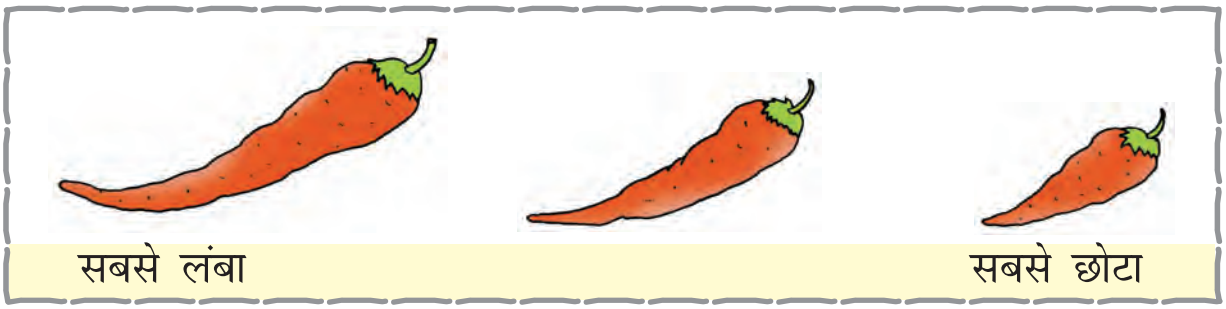

सबसे लंबे पर (✓) निशान लगाइए।

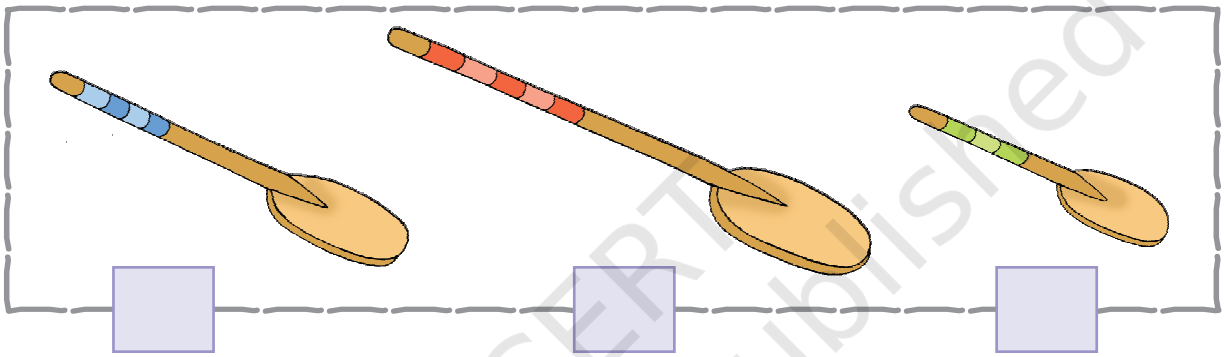

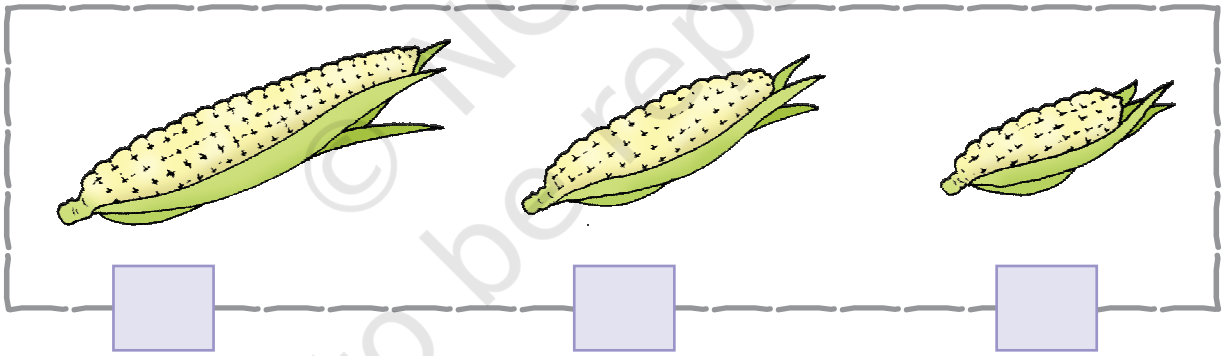

सबसे छोटे पर (✓) निशान लगाइए।

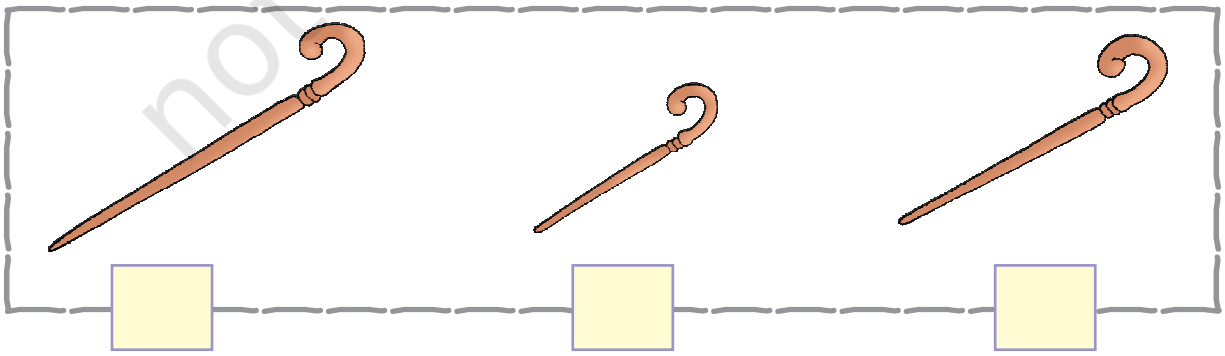

© NCERT not to be republished

ऊँचा-छोटा

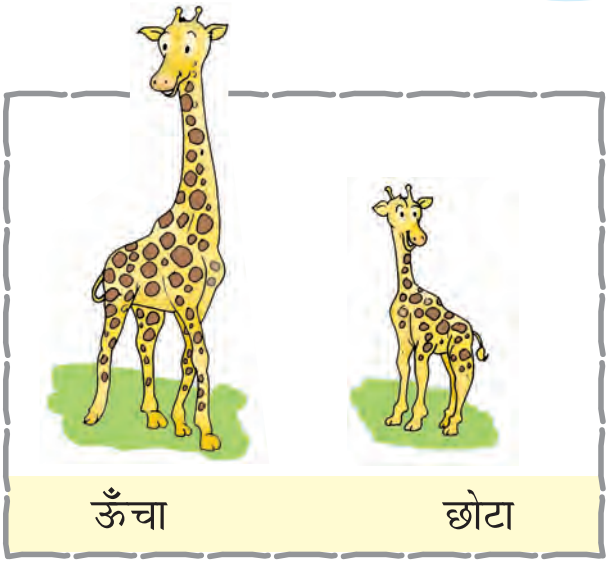

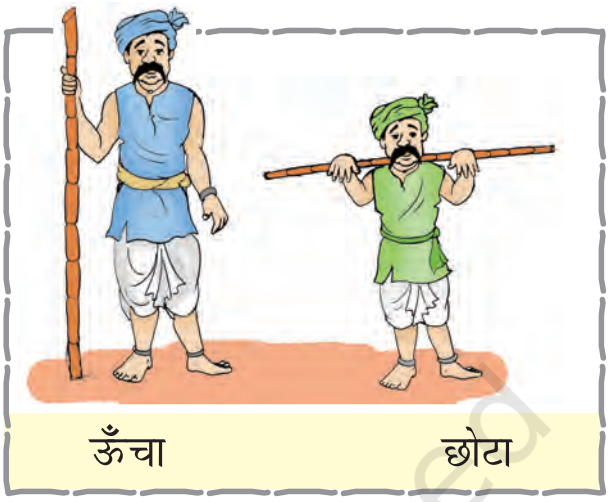

ऊँचे पर (✓) निशान लगाइए।

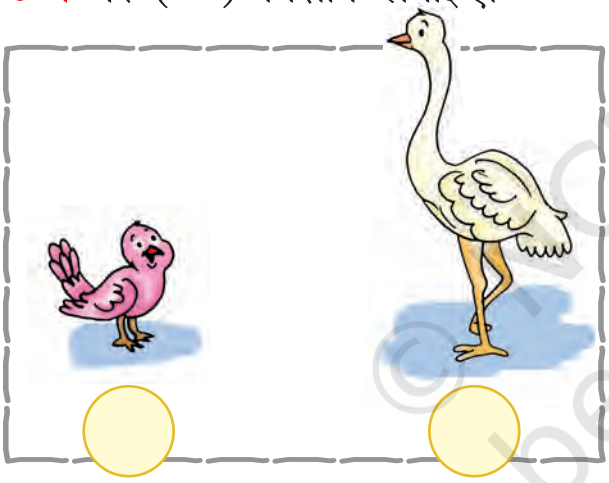

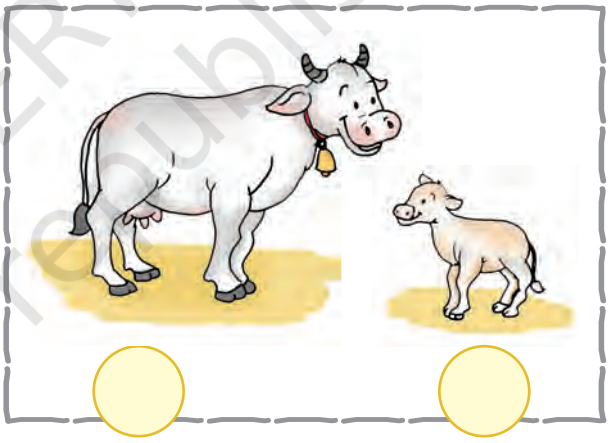

छोटे पर (✓) निशान लगाइए।

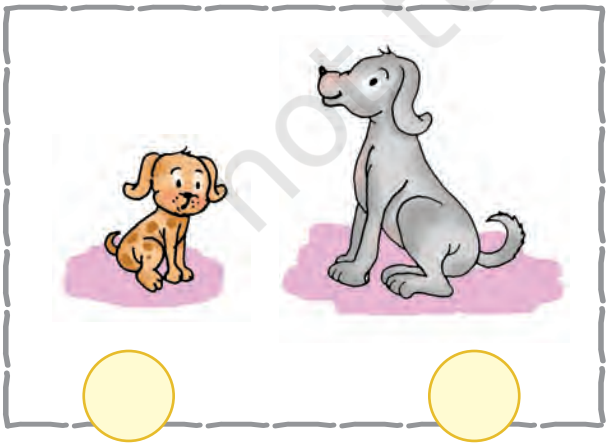

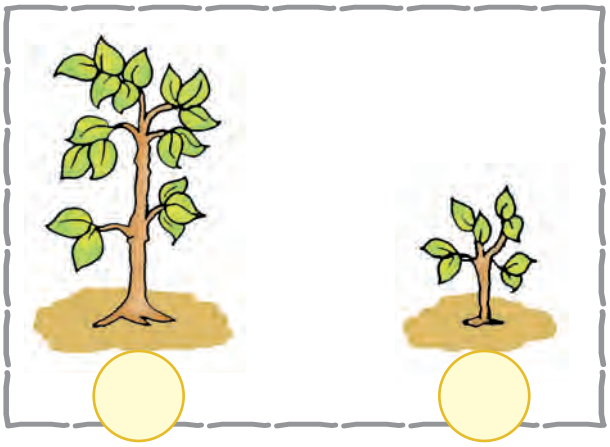

© NCERT not to be republished

सबसे ऊँचा-सबसे छोटा

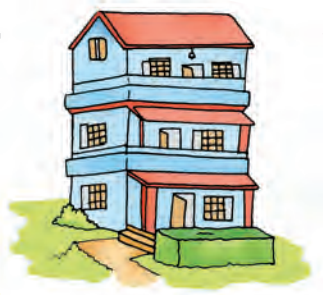
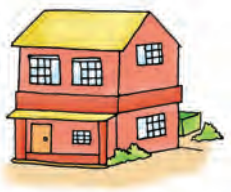
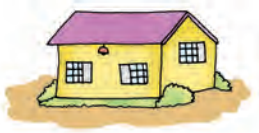

सबसे ऊँचा सबसे छोटा

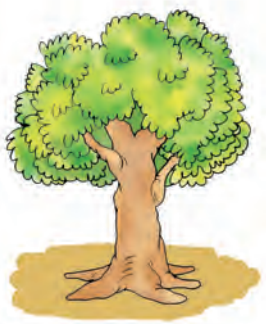
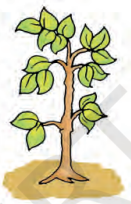
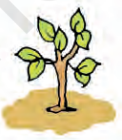

सबसे ऊँचा सबसे छोटा

सबसे ऊँचे पर (✓) निशान लगाइए।

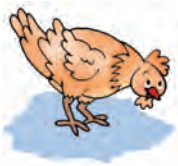
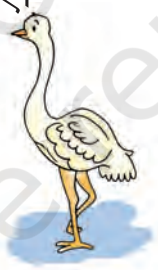
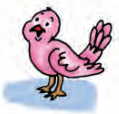

सबसे छोटे पर (✓) निशान लगाइए।

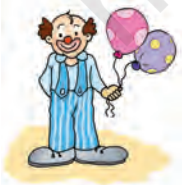
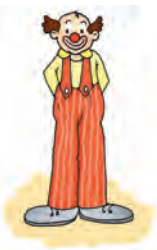
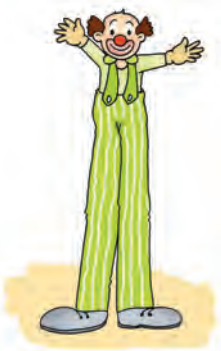

© NCERT not to be republished

मोटा-पतला

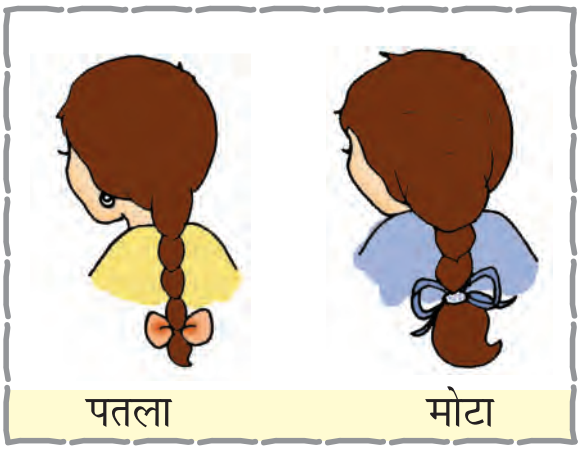

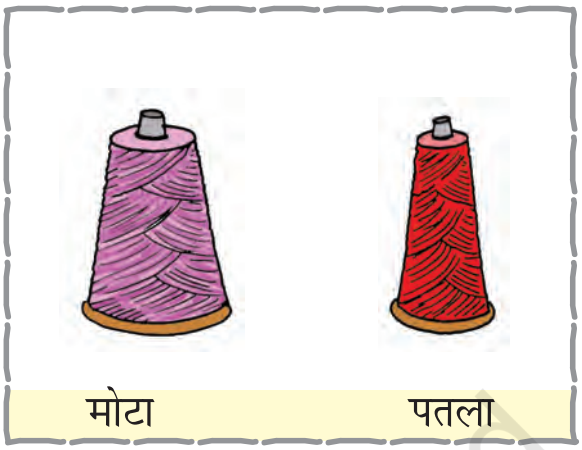

मोटे पर (✓) निशान लगाइए।

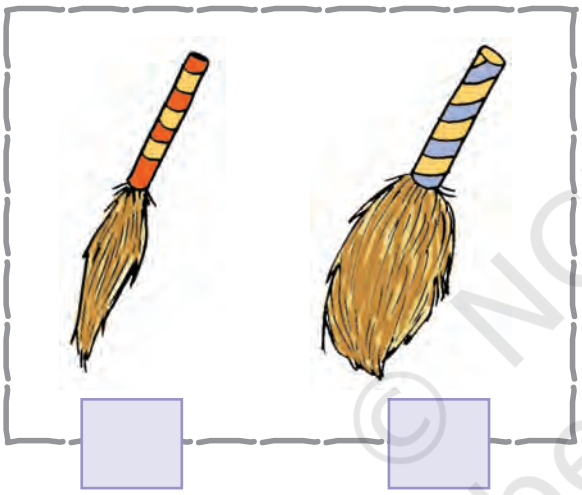

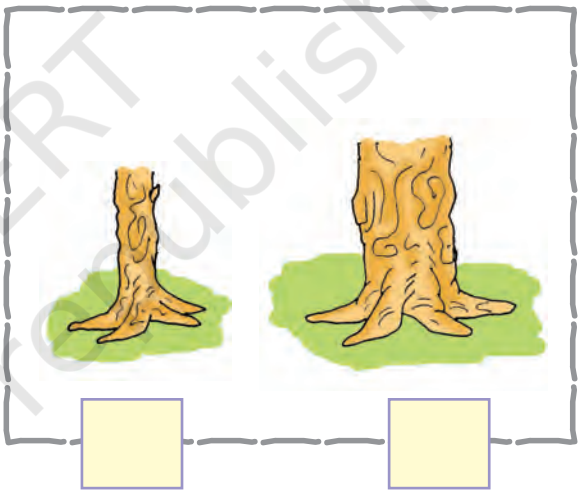

पतले पर (✓) निशान लगाइए।

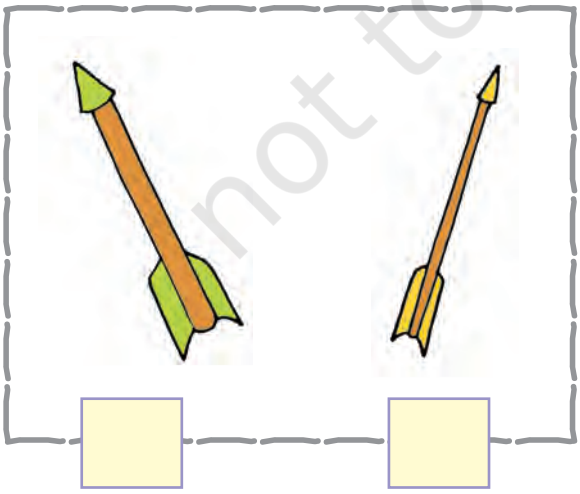

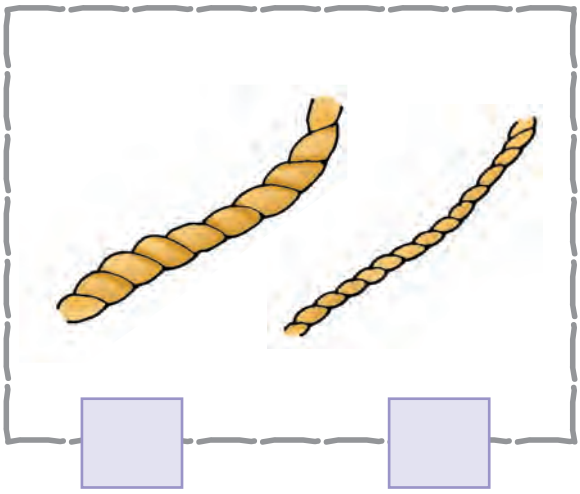

© NCERT not to be republished

सबसे मोटा-सबसे पतला

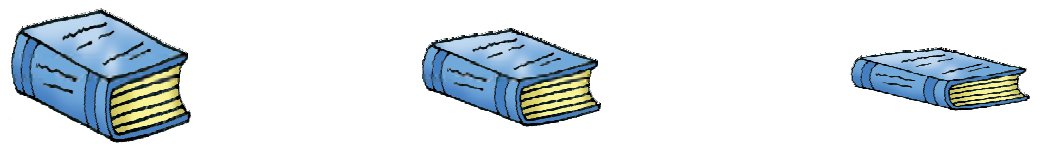

सबसे मोटा सबसे पतला

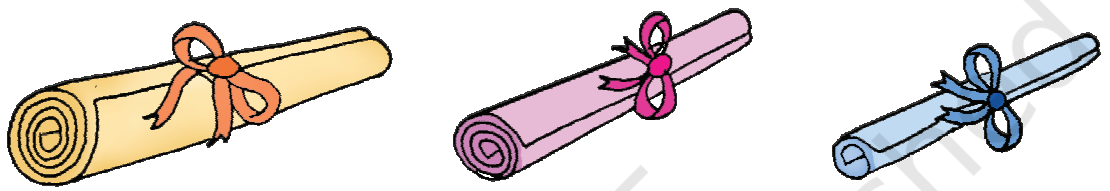

सबसे मोटा सबसे पतला

सबसे मोटे पर (✓) निशान लगाइए।

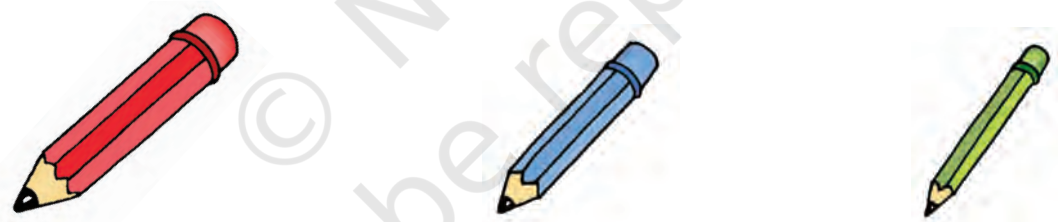

सबसे पतले पर (✓) निशान लगाइए।

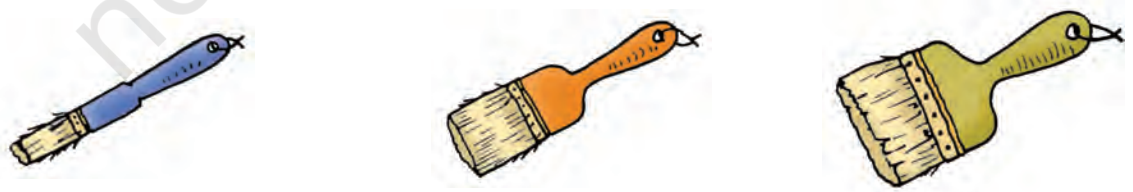

© NCERT not to be republished

भारी-हलका

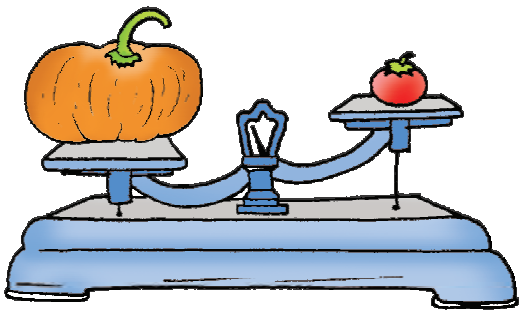

भारी हलका

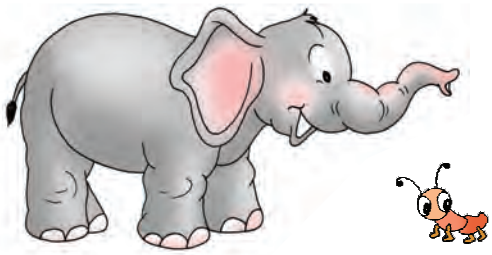

भारी हलका

हलके पर (✓) निशान लगाइए।

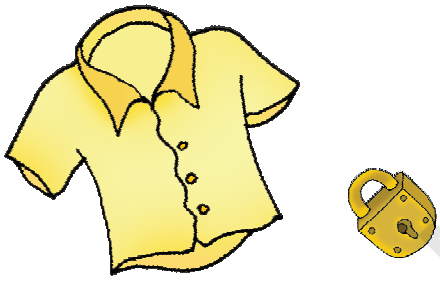

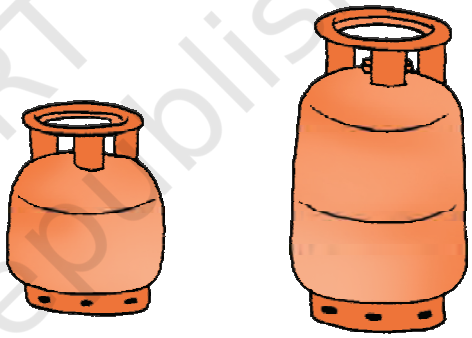

भारी पर (✓) निशान लगाइए।

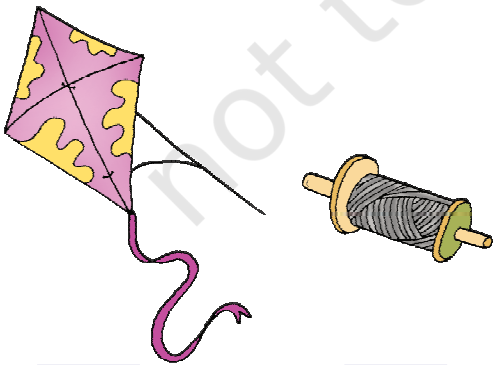

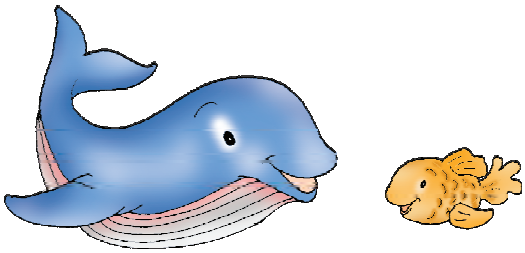

© NCERT not to be republished

सबसे भारी-सबसे हलका

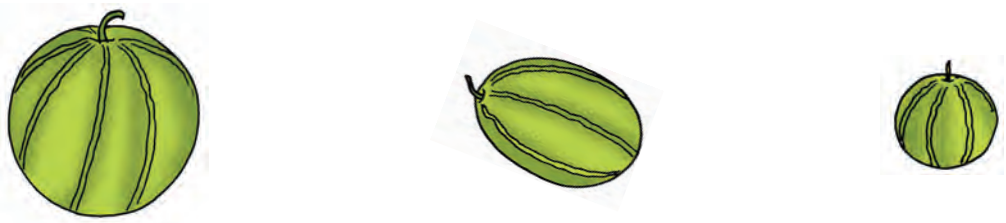

सबसे भारी सबसे हलका

सबसे भारी पर (✓) निशान लगाइए।

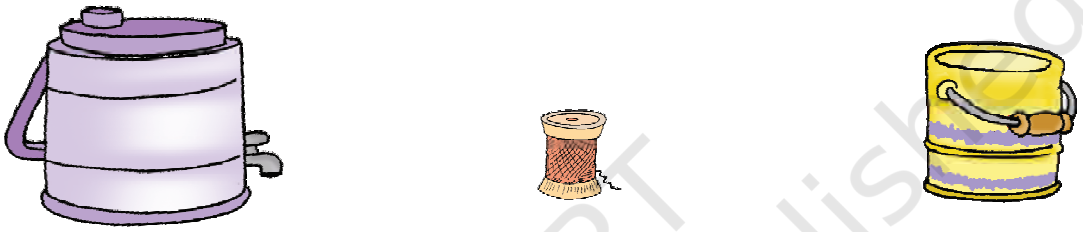

सबसे हलके पर (✓) निशान लगाइए।

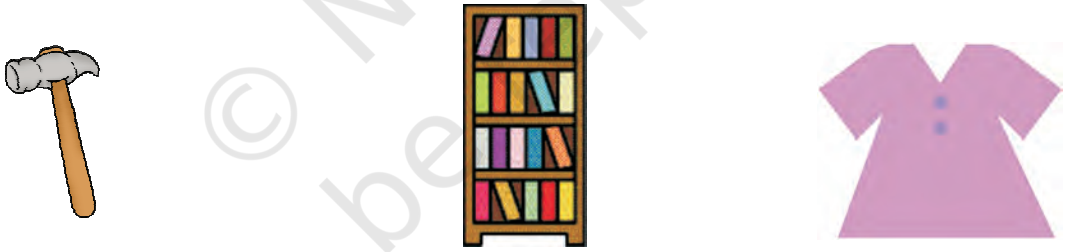

सबसे भारी पर (✓) निशान लगाइए।

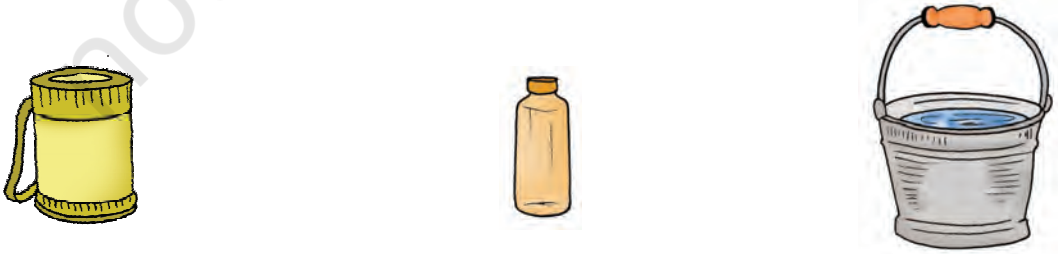

© NCERT not to be republished

माप

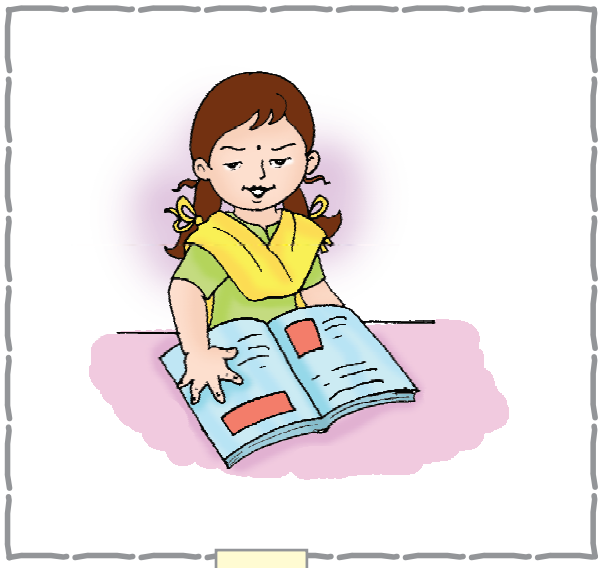

यह किताब 3 बालिश्त लंबी है।

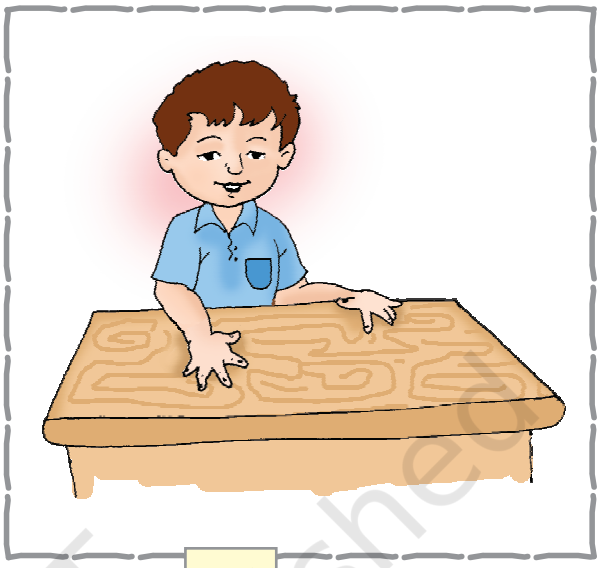

यह मेज़ ☐ बालिश्त लंबी है।

अपने दोस्त के हाथ की बालिश्त की छाप बनाइए।

© NCERT not to be republished

माप

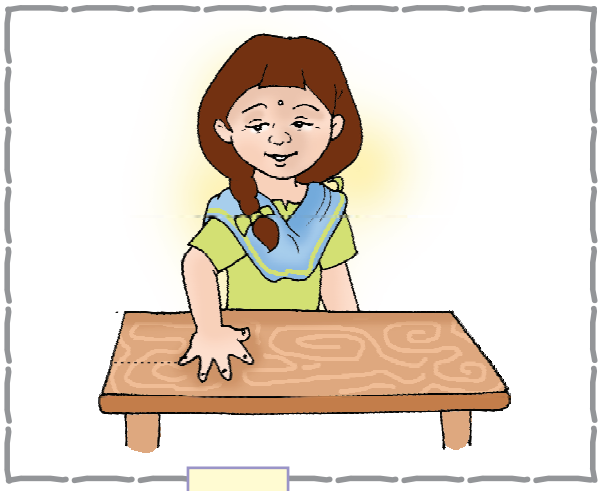

मेरी मेज़ ☐ बालिश्त लंबी है।

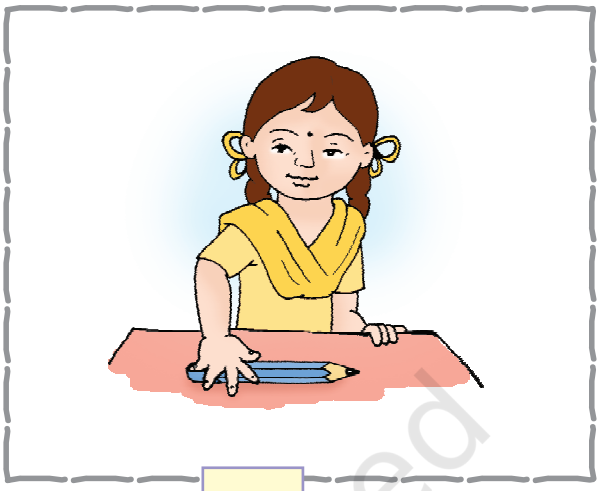

मेरी पेंसिल ☐ बालिश्त लंबी है।

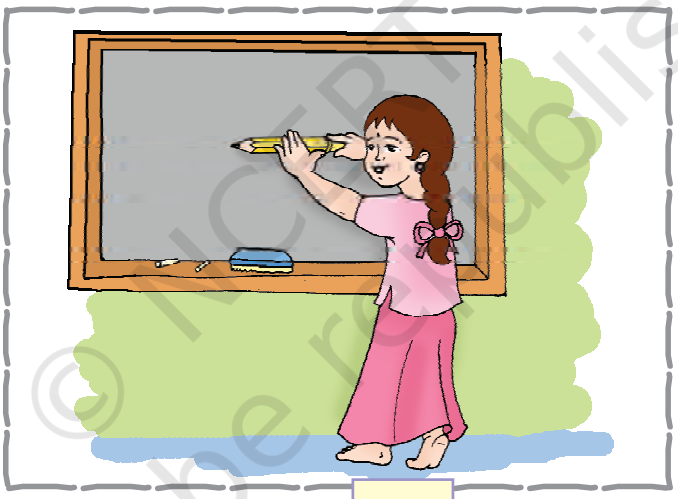

मेरी कक्षा का श्यामपट ☐ पेंसिलें लंबा है।

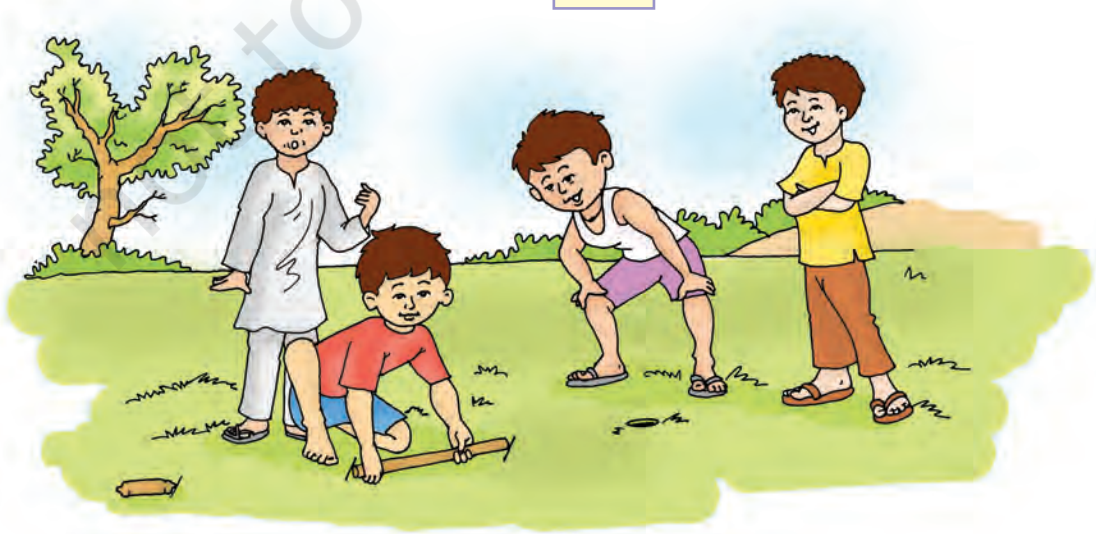

© NCERT not to be republished

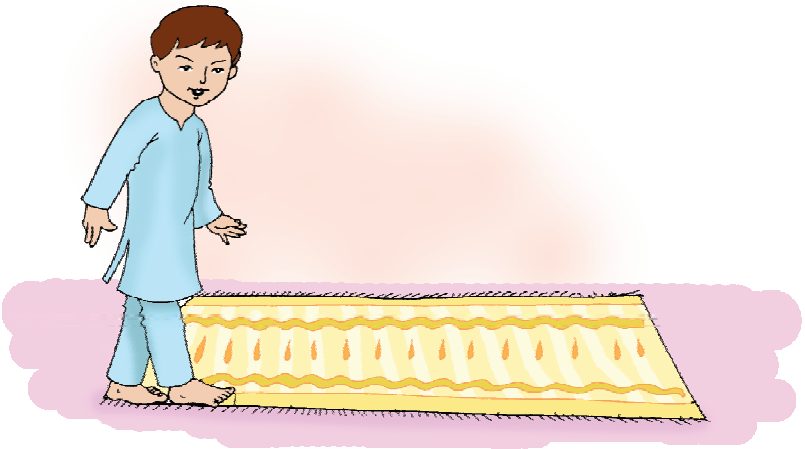

यह कालीन 10 पाँव लंबी है।

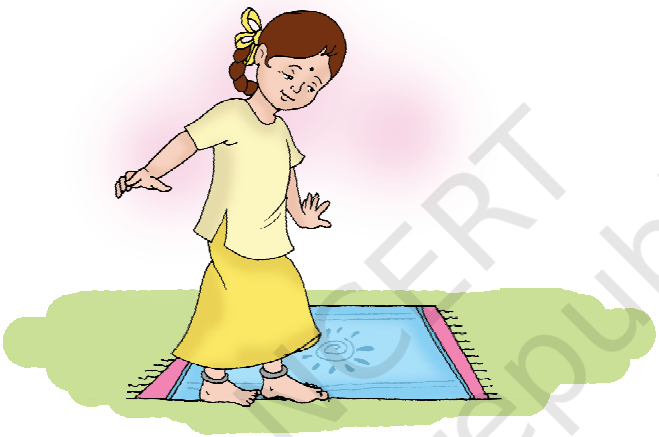

यह चटाई 6 पाँव लंबी है।

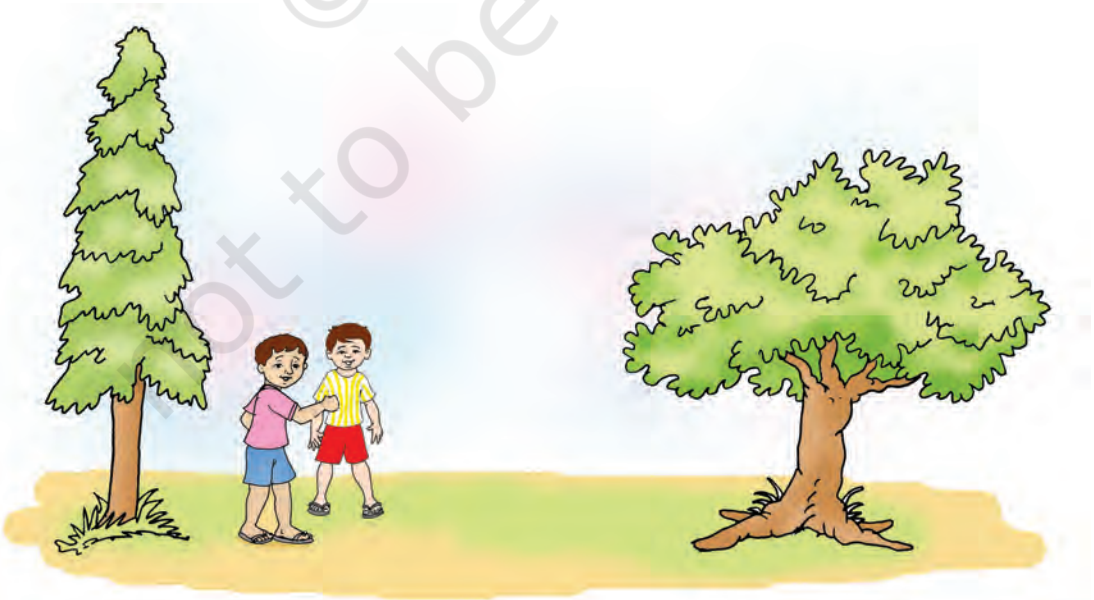

पेड़ों के बीच की दूरी का अनुमान लगाइए।

© NCERT not to be republished